مؤسسة الرسالة
AL RESALA FOUNDATION
وقل اعملوا

الرياضيات 1

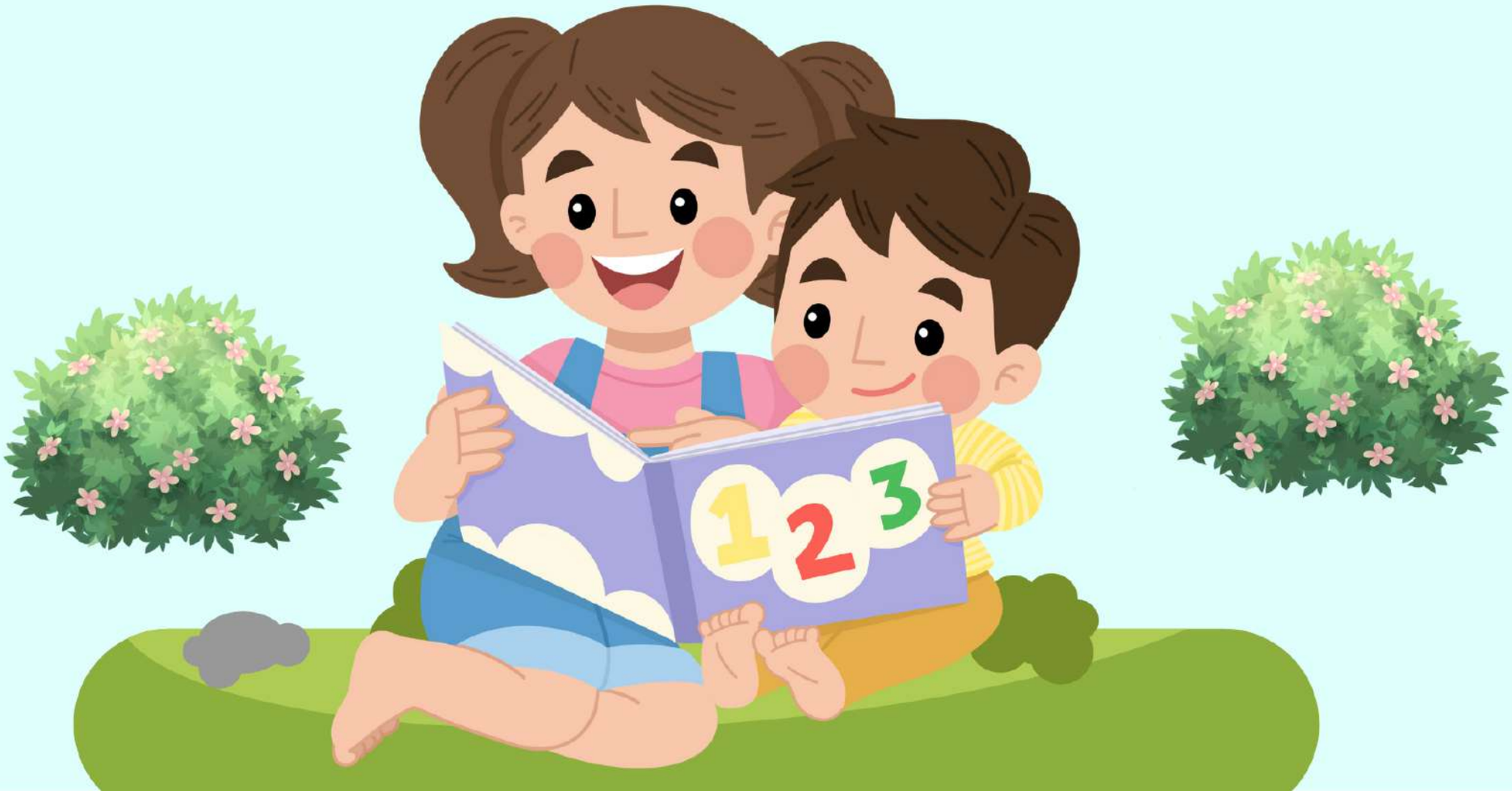

المنهاج الإثرائي الحديث لرياض الأطفال

الأعداد

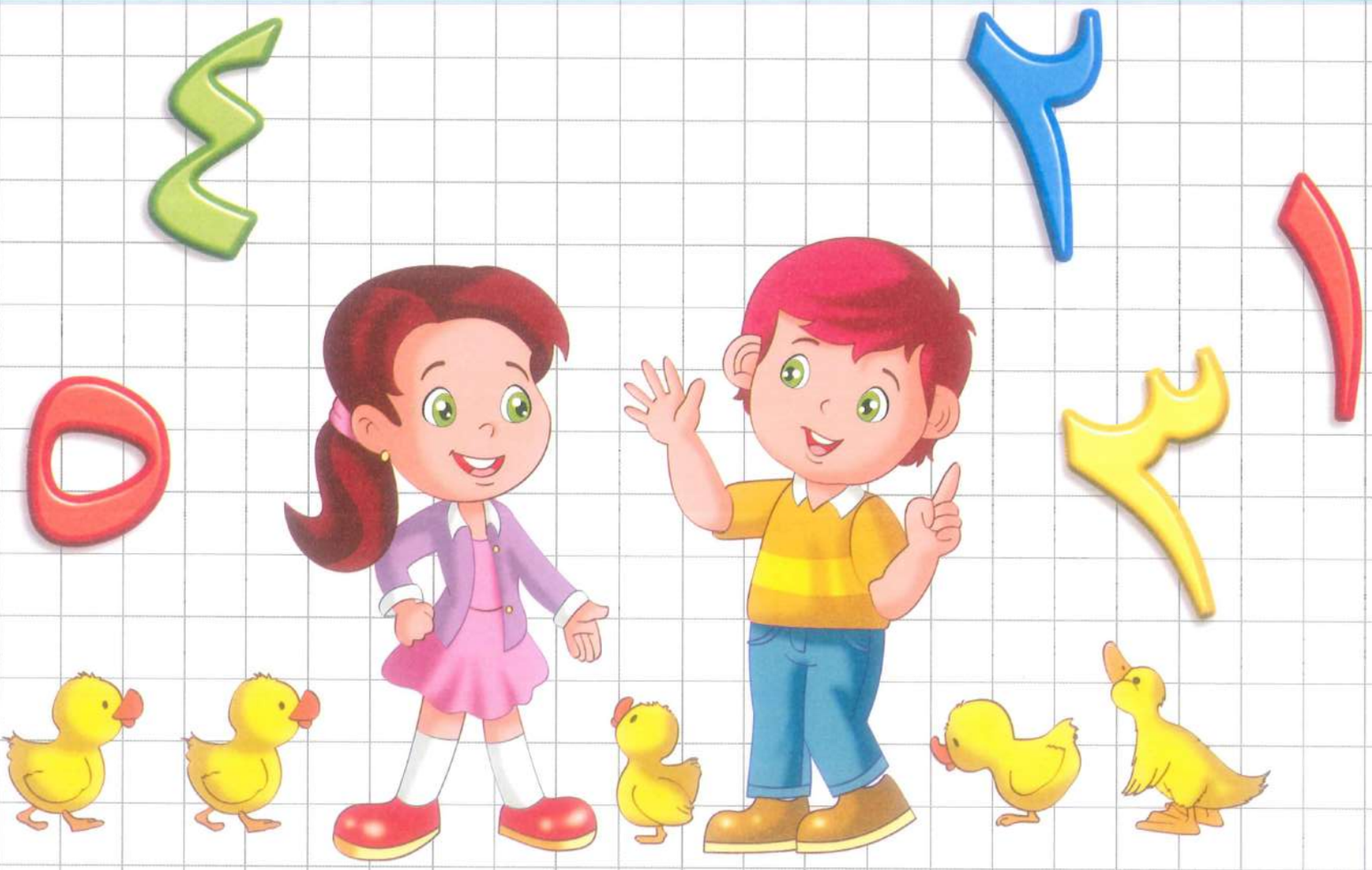

RABIE

١	٢	٣	٤	٥
●				

٦	٧	٨	٩	١٠

١

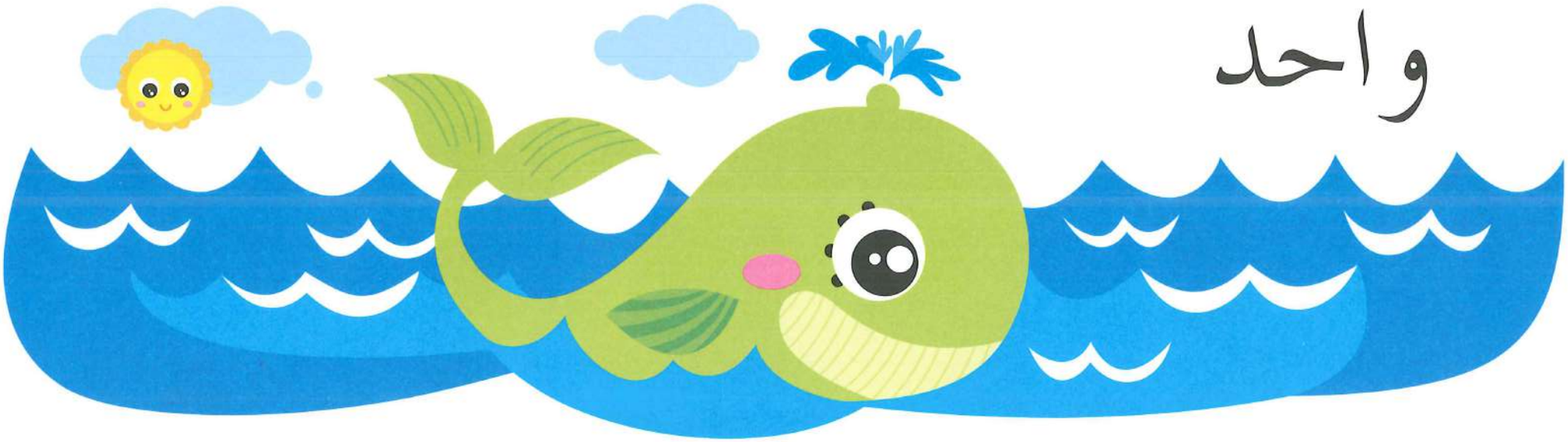

واحد

أعدُّ الحيوانات المائية في الصورة ، وأُكمل الخطوط المنقّطة ، وأُحاول كتابة العدد ..

٢

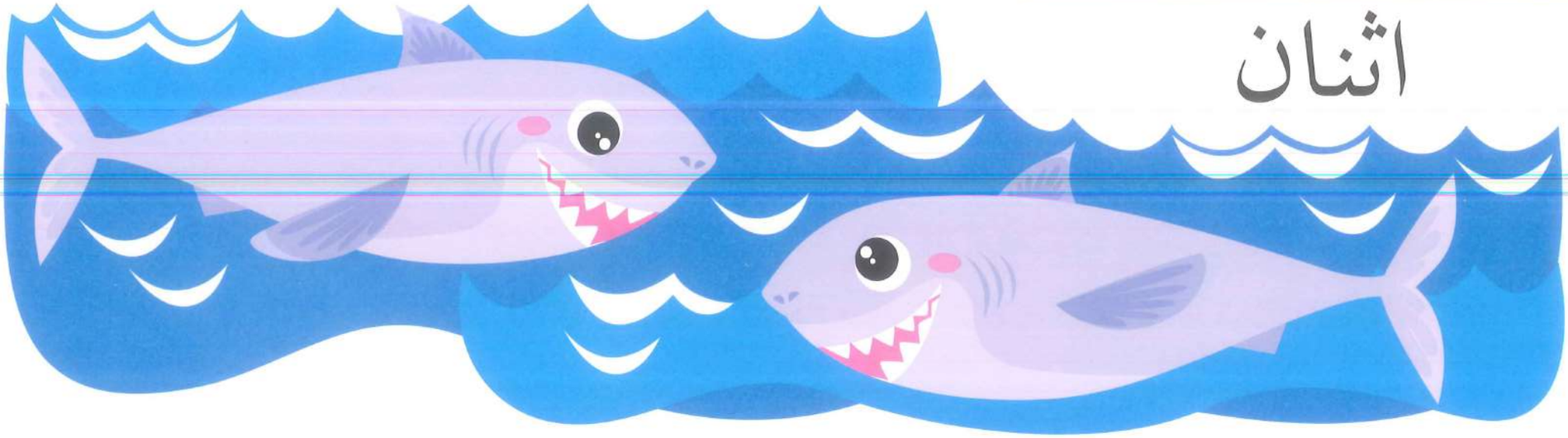

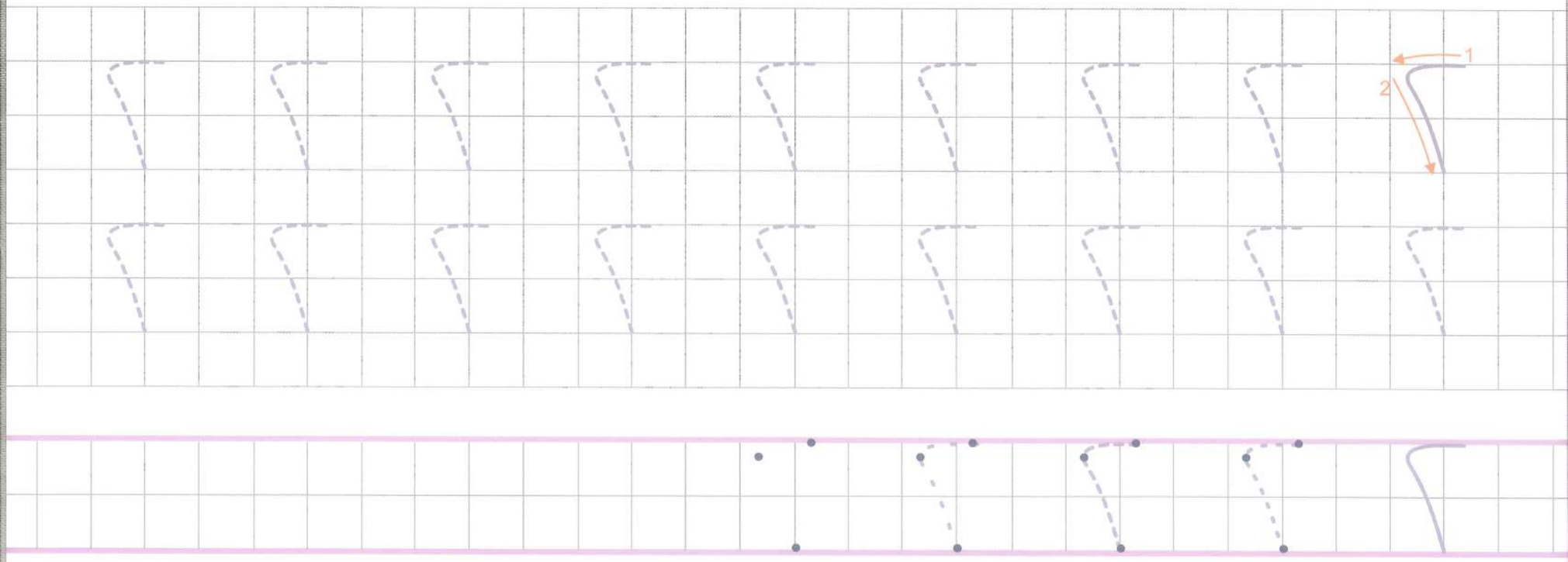

١	٢	٣	٤	٥
●	●			

٦	٧	٨	٩	١٠

اثنان

أعدُّ الحيوانات المائية في الصورة ، وأُكمل الخطوط المنقّطة ، وأُحاول كتابة العدد ..

٣ ٣

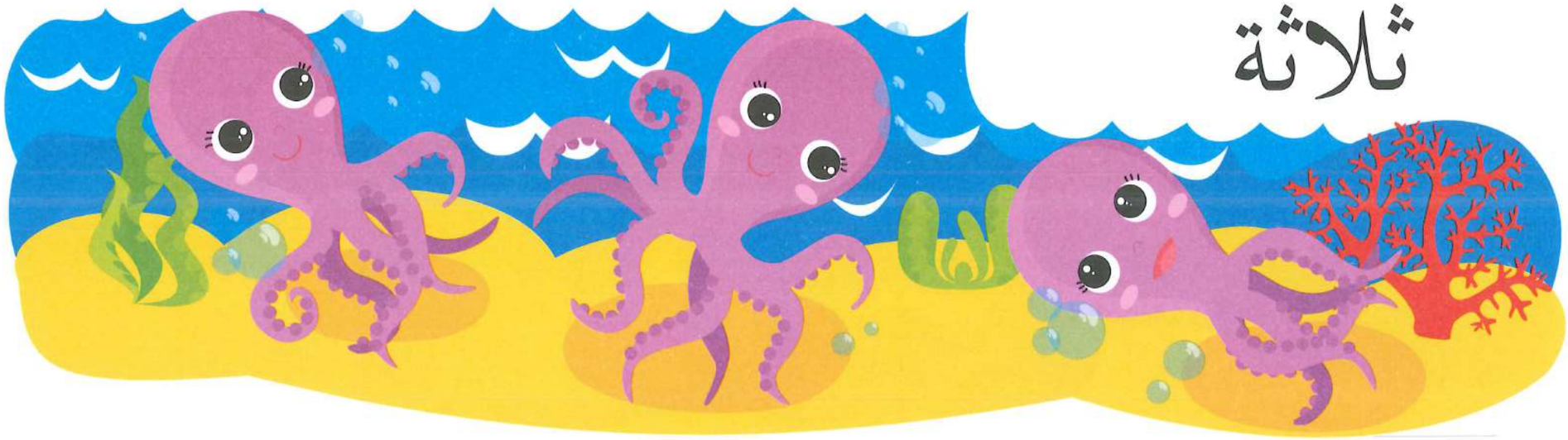

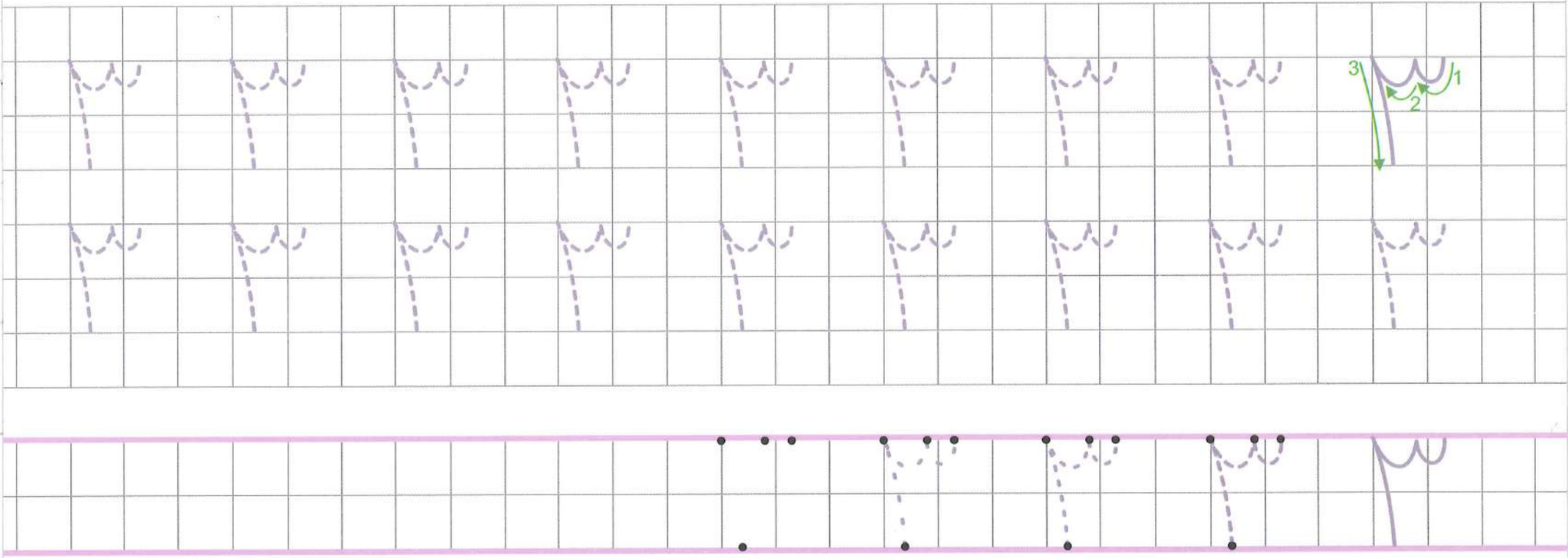

ثلاثة

١	٢	٣	٤	٥
●	●	●		

٦	٧	٨	٩	١٠

أعدُّ الحيوانات المائية في الصورة ، وأُكمل الخطوط المنقّطة ، وأُحاول كتابة العدد ..

١	٢	٣	٤	٥
●	●	●	●	

٦	٧	٨	٩	١٠

٤ ٤

أربعة

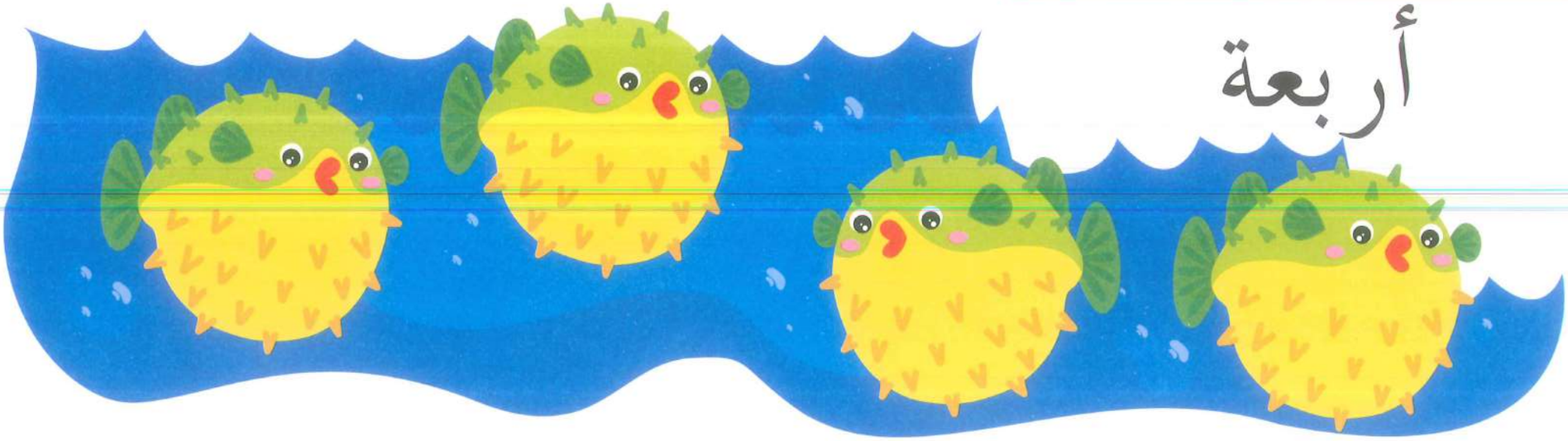

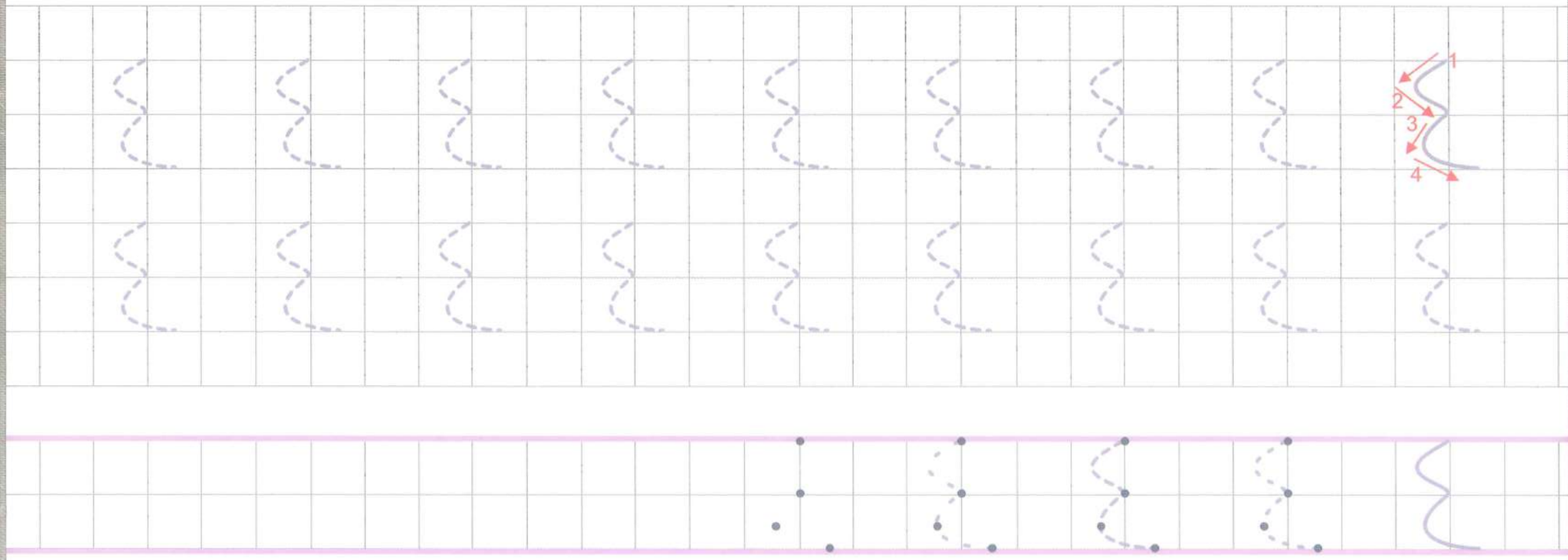

أعدُّ الحيوانات المائية في الصورة ، وأُكمل الخطوط المنقّطة ، وأُحاول كتابة العدد ..

١	٢	٣	٤	٥
●	●	●	●	●

٦	٧	٨	٩	١٠

٥

خمسة

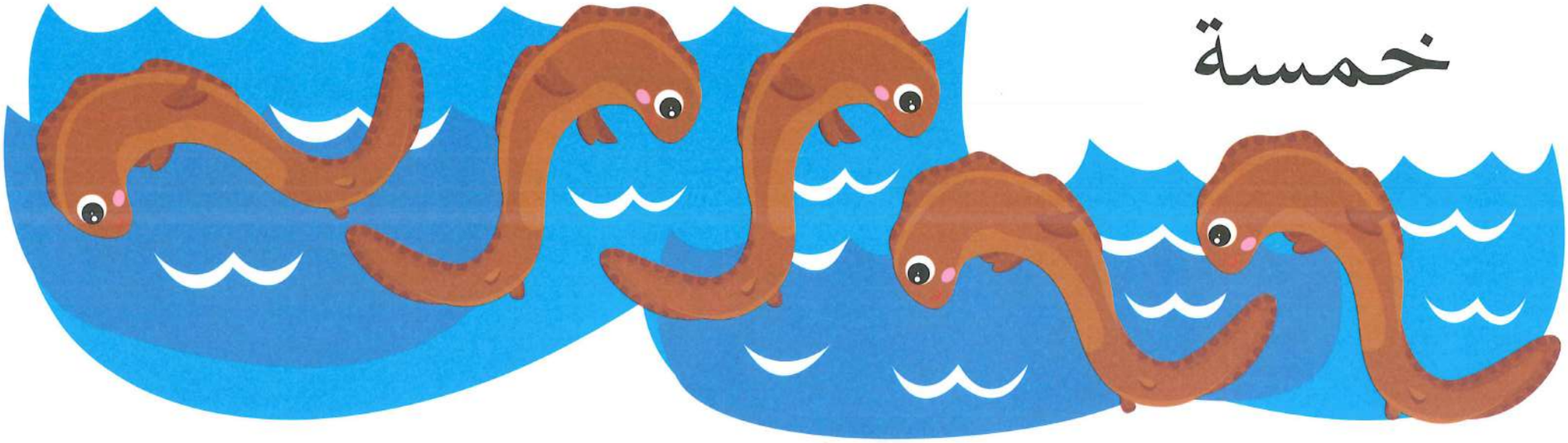

أعدُّ الحيوانات المائية في الصورة ، وأُكمل الخطوط المنقّطة ، وأُحاول كتابة العدد ..

١	٢	٣	٤	٥
●	●	●	●	●

٦	٧	٨	٩	١٠
●				

٦

ستة

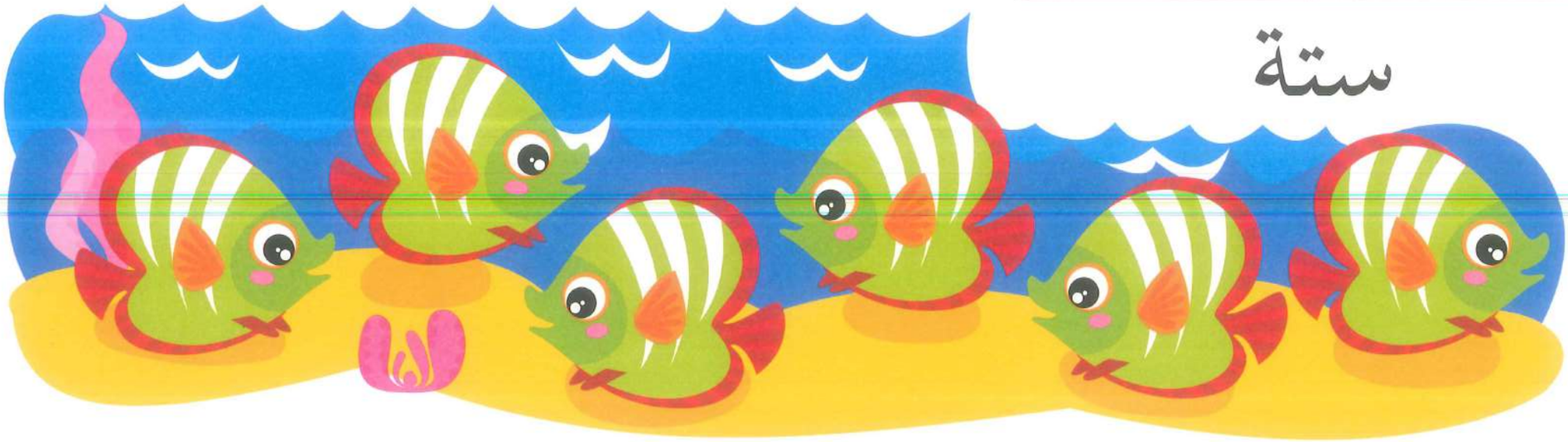

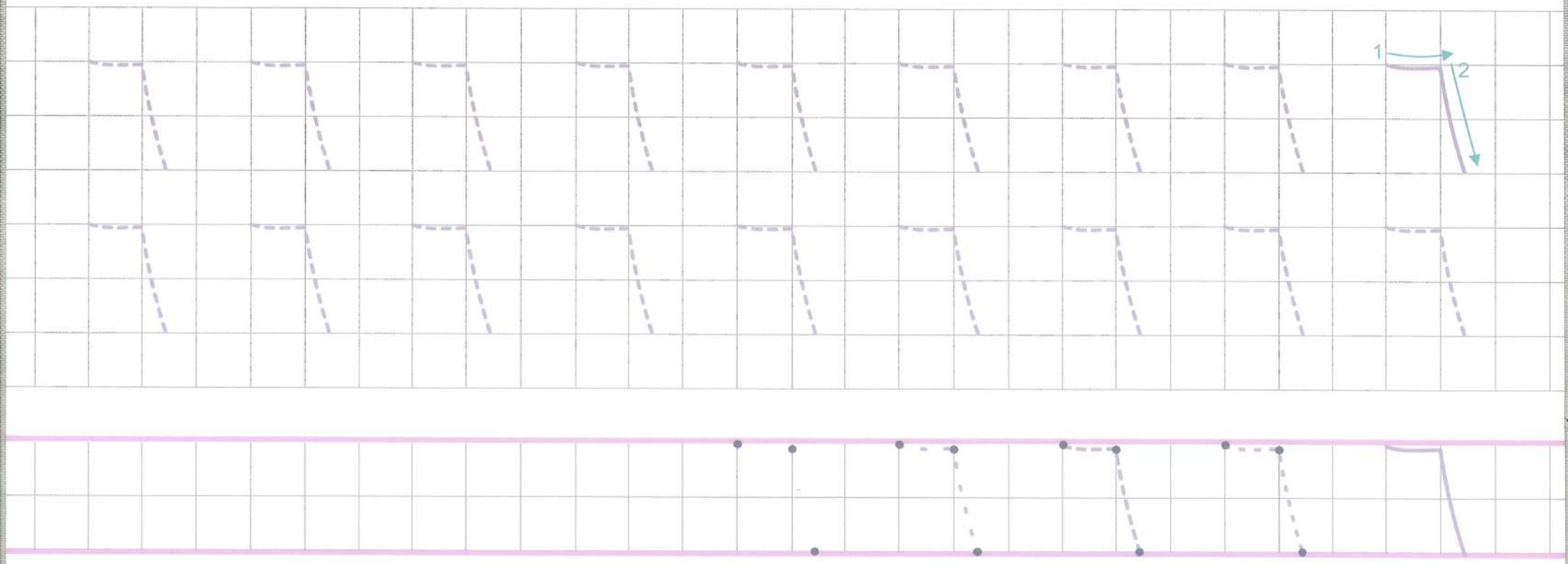

أعدُّ الحيوانات المائية في الصورة ، وأُكمل الخطوط المنقّطة ، وأُحاول كتابة العدد ..

١	٢	٣	٤	٥
●	●	●	●	●

٦	٧	٨	٩	١٠
●	●			

٧

سبعة

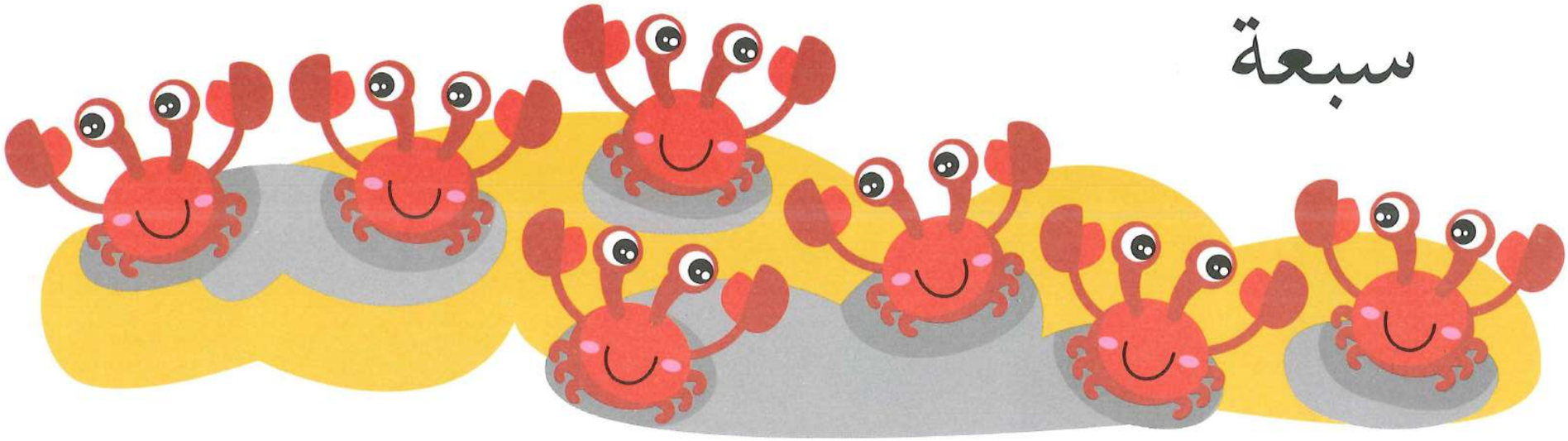

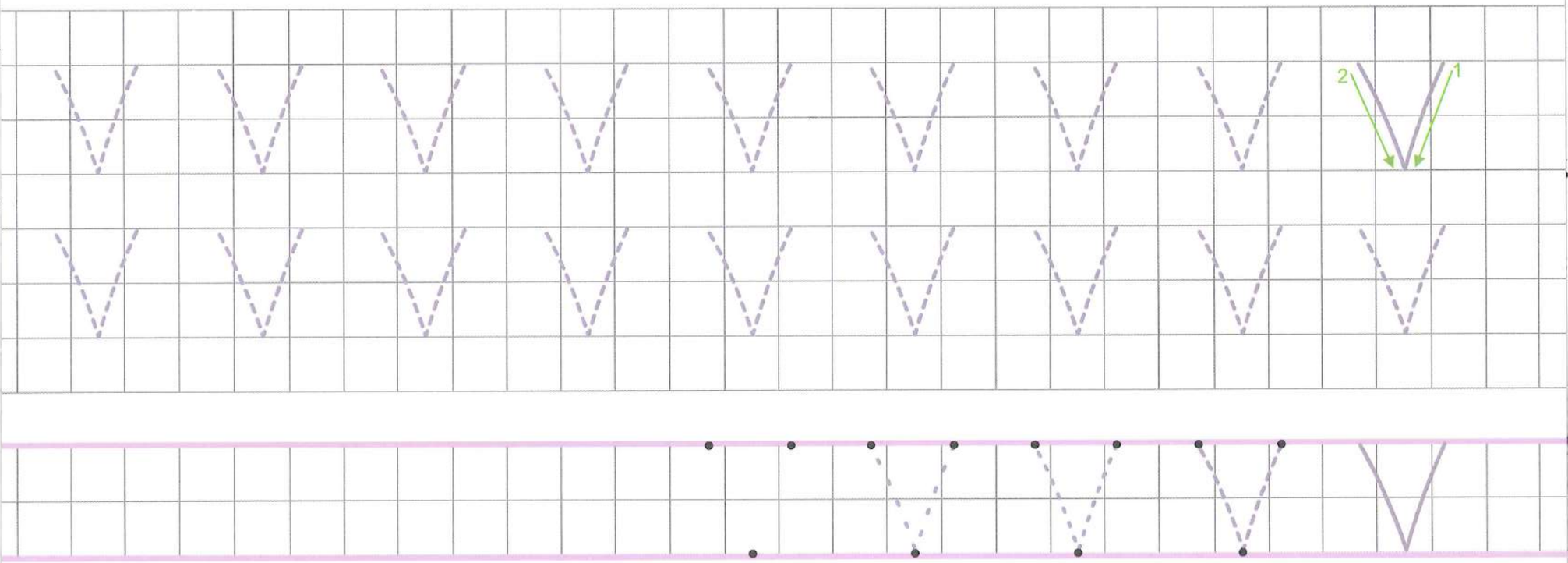

أعدُّ الحيوانات المائية في الصورة ، وأُكمل الخطوط المنقَّطة ، وأُحاول كتابة العدد ..

١	٢	٣	٤	٥
●	●	●	●	●

٦	٧	٨	٩	١٠
●	●	●		

٨

ثمانية

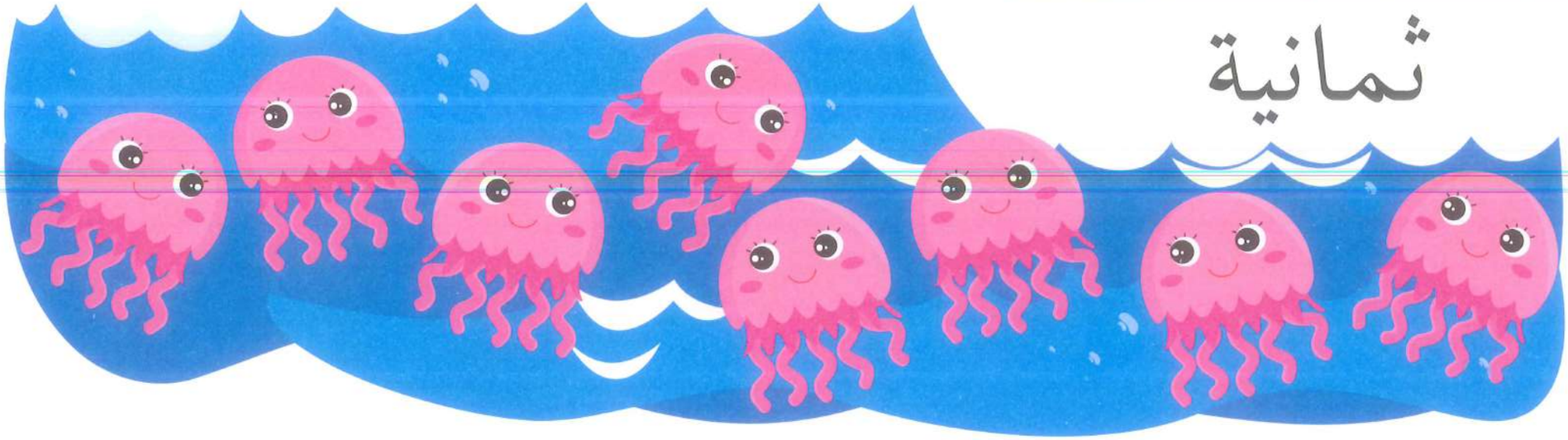

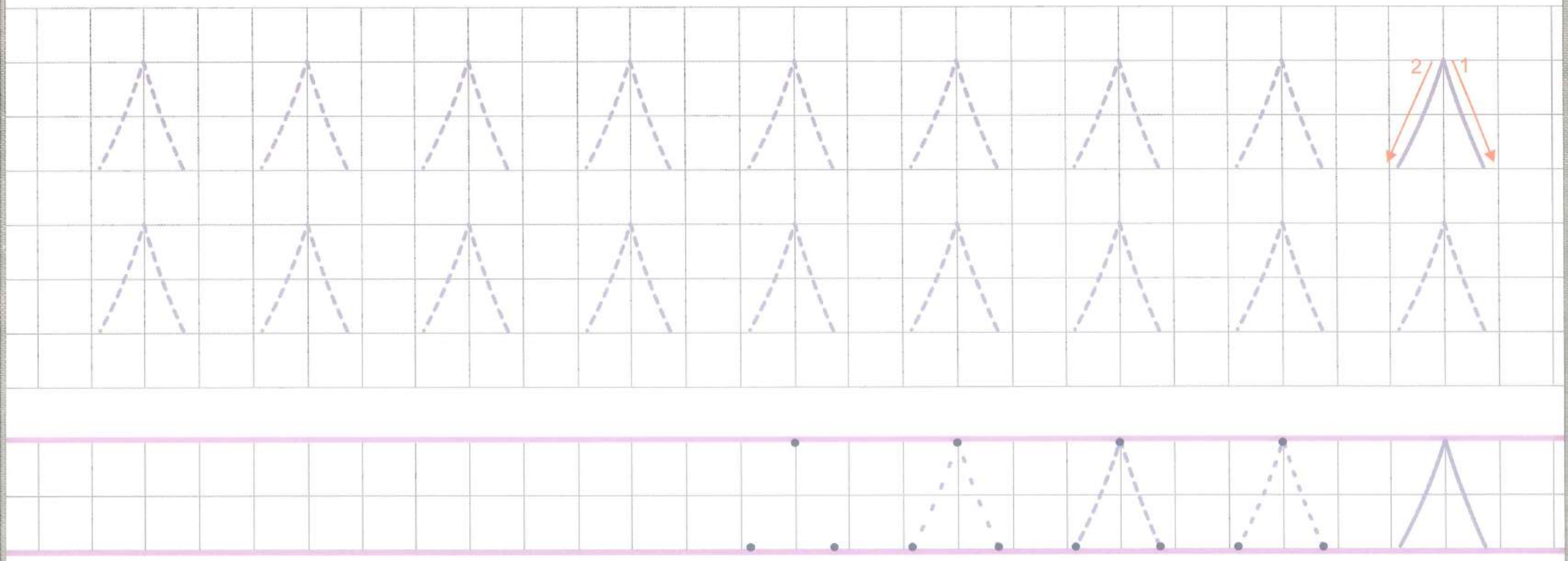

أعدُّ الحيوانات المائية في الصورة ، وأُكمل الخطوط المنقَّطة ، وأُحاول كتابة العدد ..

١	٢	٣	٤	٥
●	●	●	●	●

٦	٧	٨	٩	١٠
●	●	●	●	

٩

تسعة

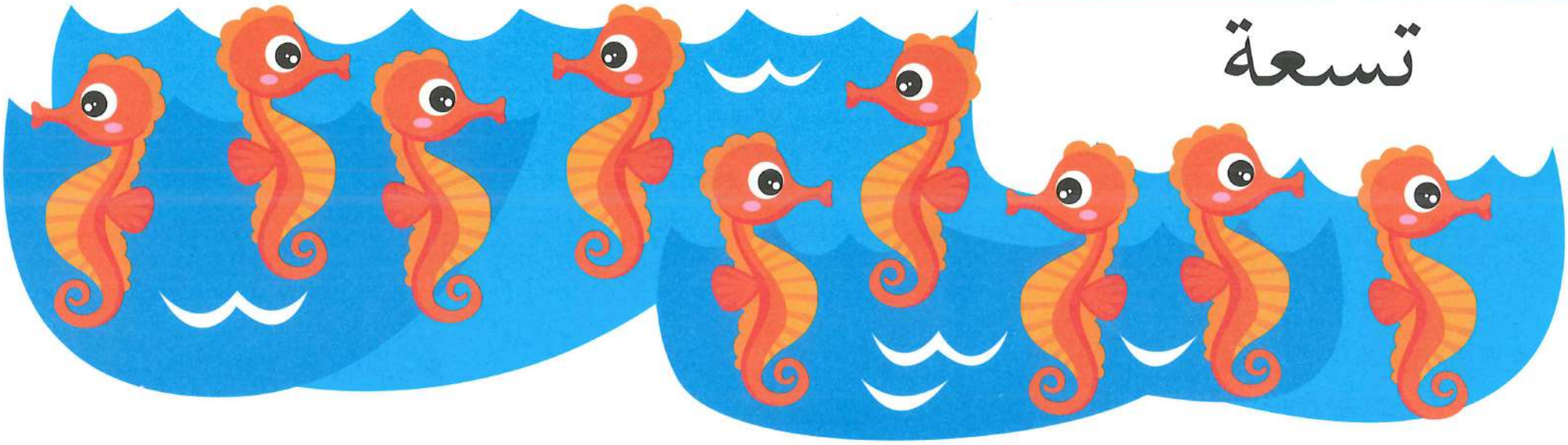

أعدُّ الحيوانات المائية في الصورة ، وأُكمل الخطوط المنقَّطة ، وأُحاول كتابة العدد ..

١	٢	٣	٤	٥
●	●	●	●	●

٦	٧	٨	٩	١٠
●	●	●	●	●

١٠ ١٠

عشرة

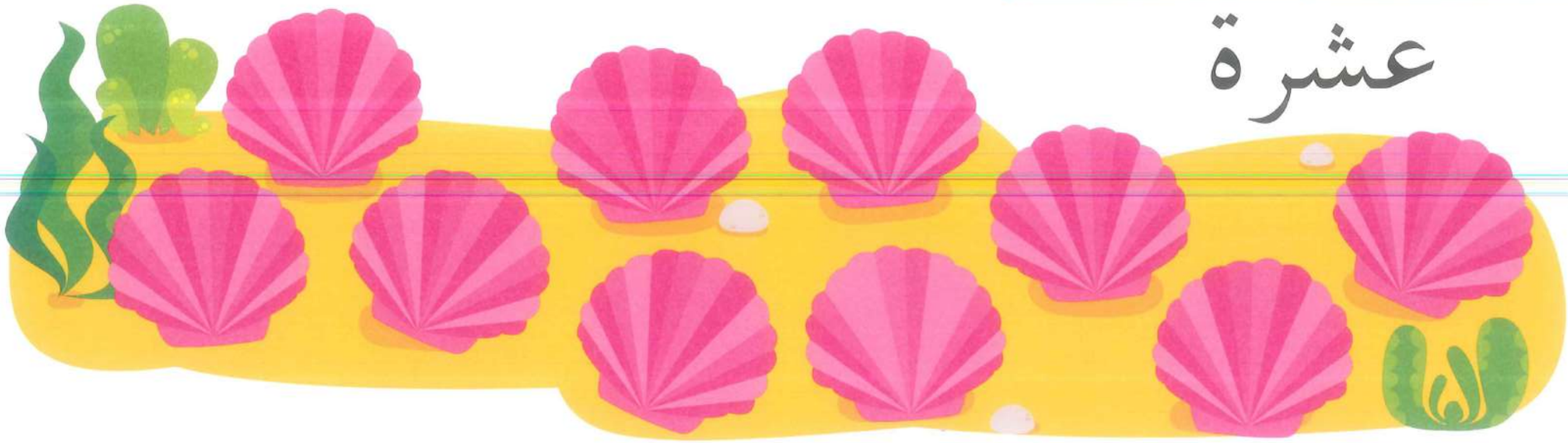

أعدُّ الحيوانات المائية في الصورة ، وأُكمل الخطوط المنقَّطة ، وأُحاول كتابة العدد ..

١	٢	٣	٤	٥
●	●	●	●	●

٦	٧	٨	٩	١٠

١	٢	٣	٤	٥

٦	٧	٨	٩	١٠

١	٢	٣	٤	٥

٦	٧	٨	٩	١٠

١	٢	٣	٤	٥

٦	٧	٨	٩	١٠

١	٢	٣	٤	٥

٦	٧	٨	٩	١٠

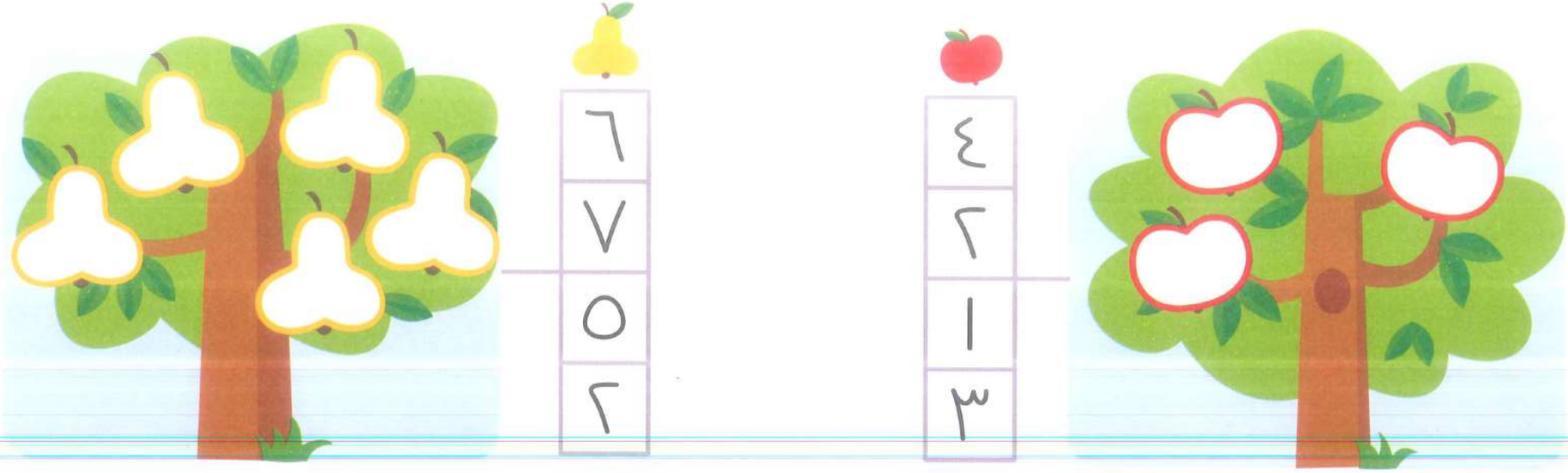

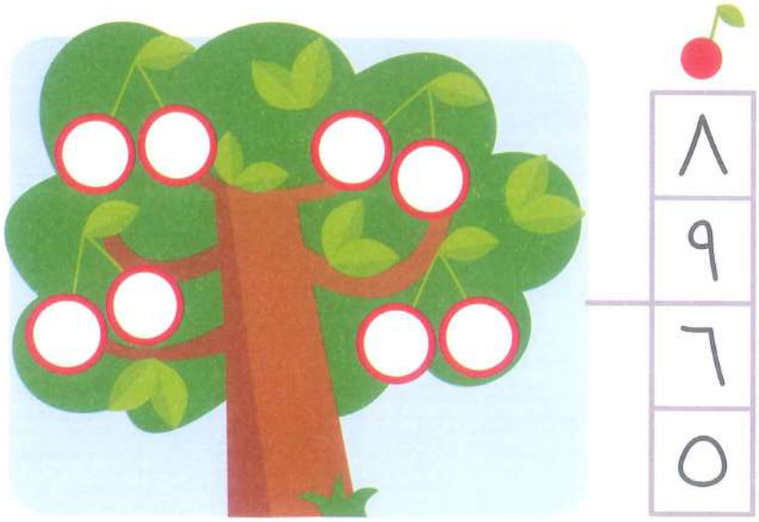

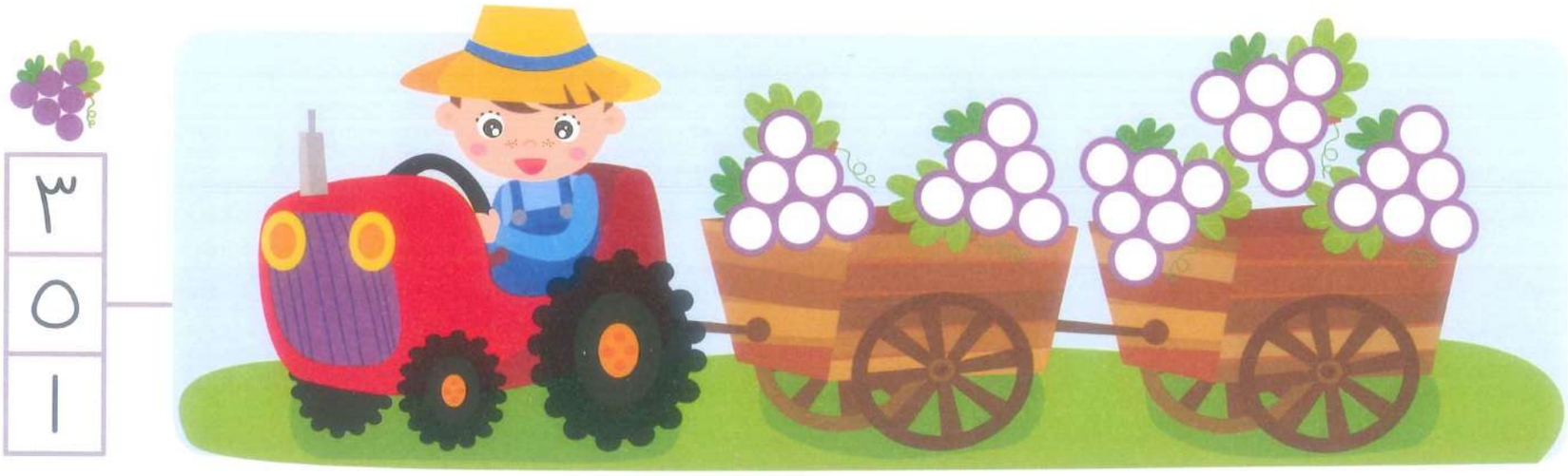

أرسم عدداً من الدّوائر مُطابقاً للأعداد باللون الأحمر ، وكما في المثال الأوّل .

أُلوِّن الفواكه في الصُّور ، ثمَّ أرسم دائرة حول العدد المطابق للفاكهة في كلِّ صورة .

١	٢	٣	٤	٥

٦	٧	٨	٩	١٠

١	٢	٣	٤	٥

٦	٧	٨	٩	١٠

١	٢	٣	٤	٥

٦	٧	٨	٩	١٠

١	٢	٣	٤	٥

٦	٧	٨	٩	١٠

أرسم عدداً من الدّوائر والأشكال الملوّنة مُطابقاً للأعداد في كلّ جدول .

١ واحد

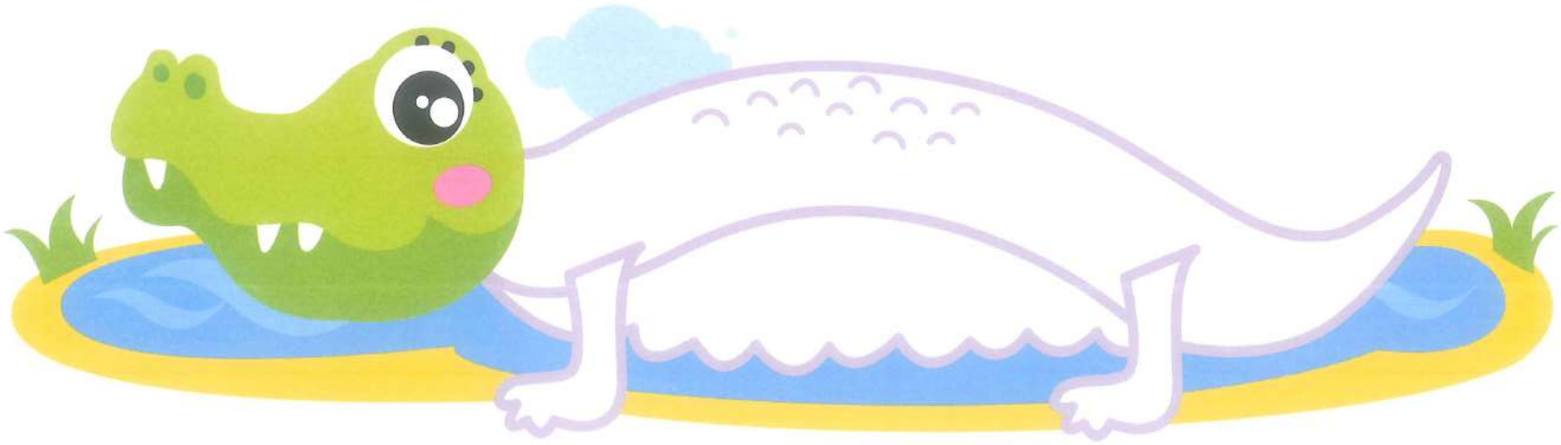

أعدُّ كم تمساح في الصُّورة ، وأُكمل الخطوط المنقَّطة ، وأُحاول كتابة العدد .. ثمَّ أُلوِّن .

٢ اثنان

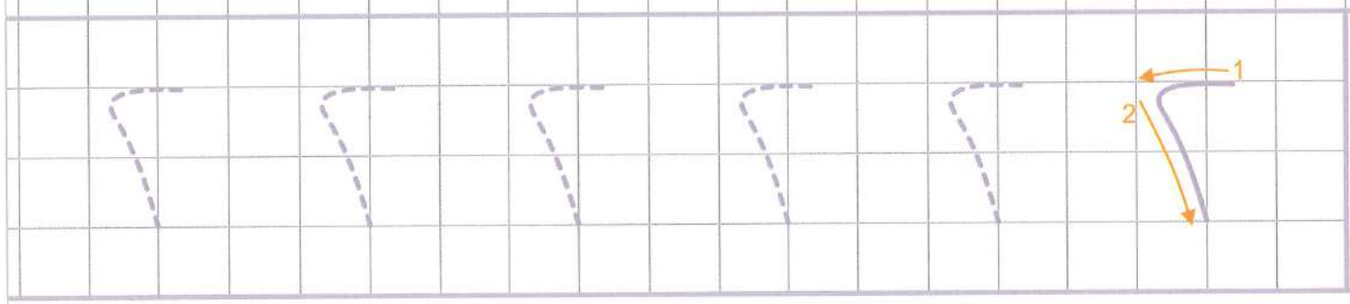

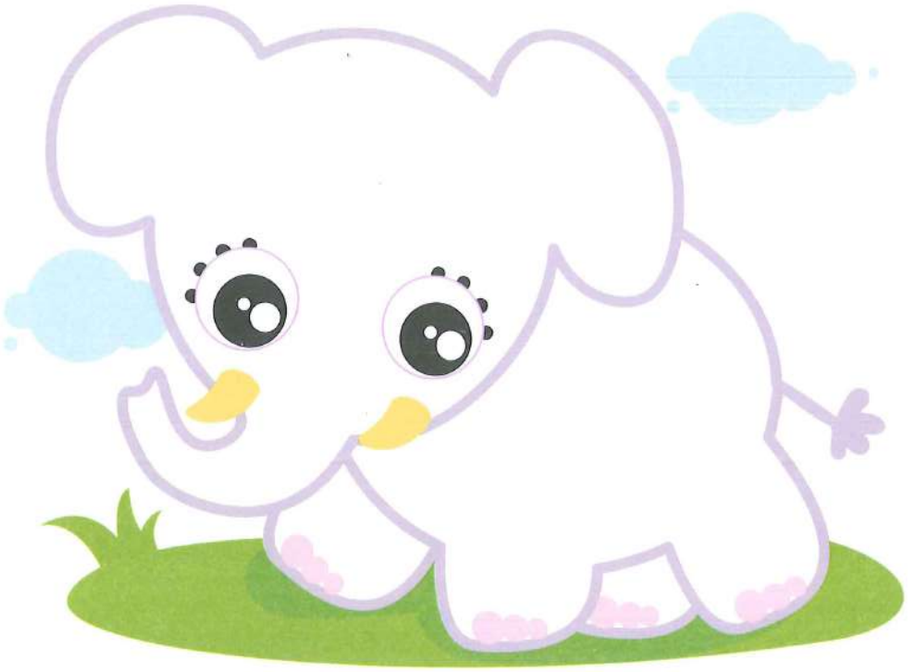

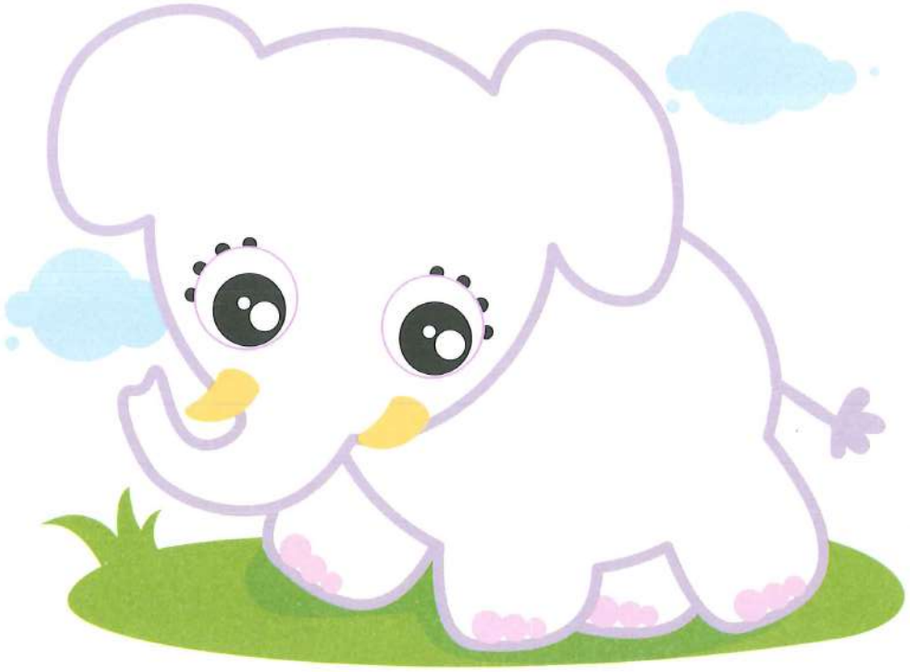

أعدُّ كم فيل في الصُّورة ، وأُكمل الخطوط المنقَّطة ، وأُحاول كتابة العدد .. ثمَّ أُلوِّن .

٣ ثلاثة

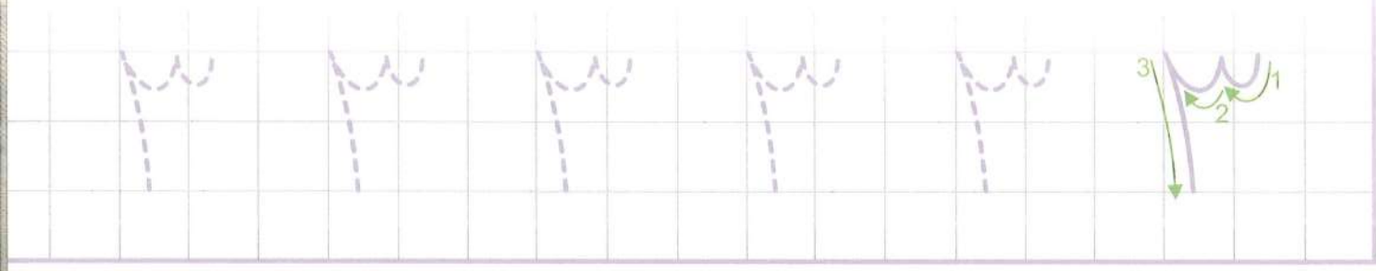

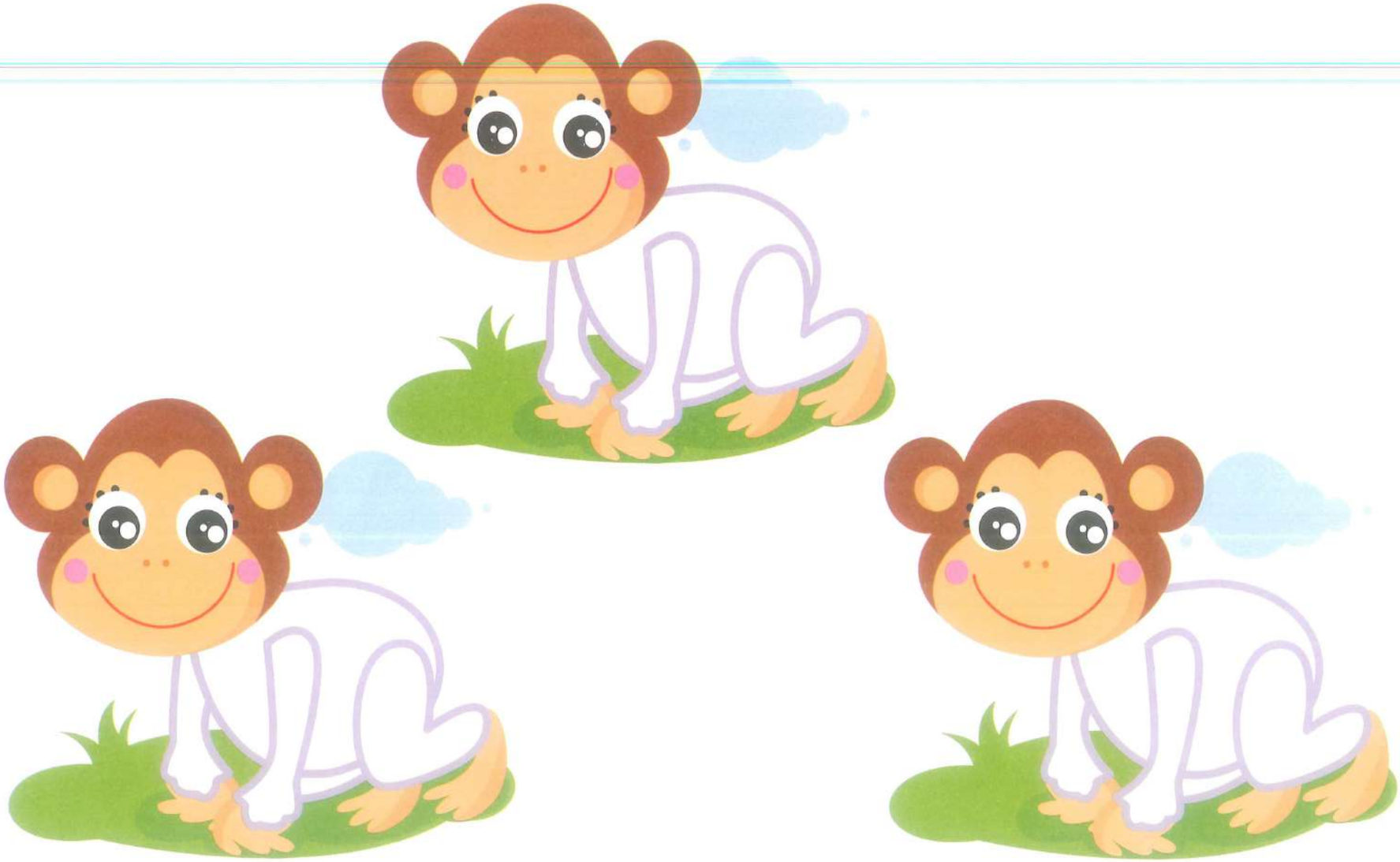

أعدُّ كم قرد في الصُّورة ، وأُكمل الخطوط المنقَّطة ، وأُحاول كتابة العدد .. ثمَّ أُلوِّن .

٤ أربعة

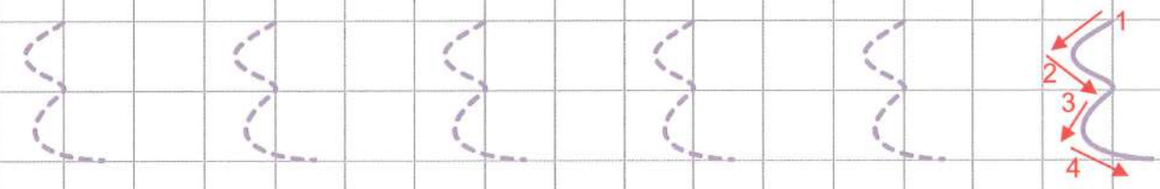

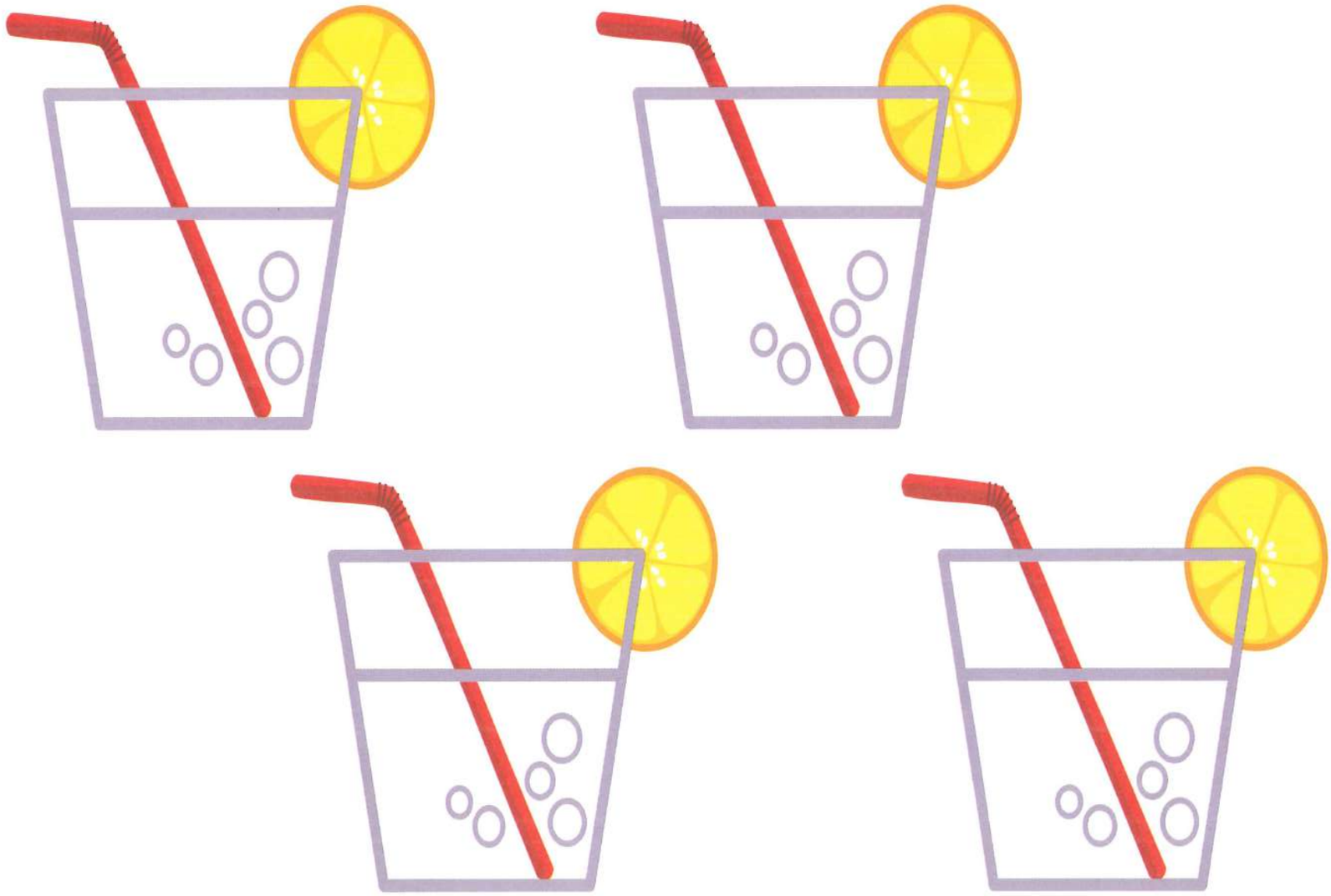

أعدُّ كم كأس في الصُّورة ، وأُكمل الخطوط المنقَّطة ، وأُحاول كتابة العدد .. ثمَّ أُلوِّن .

٥ خمسة

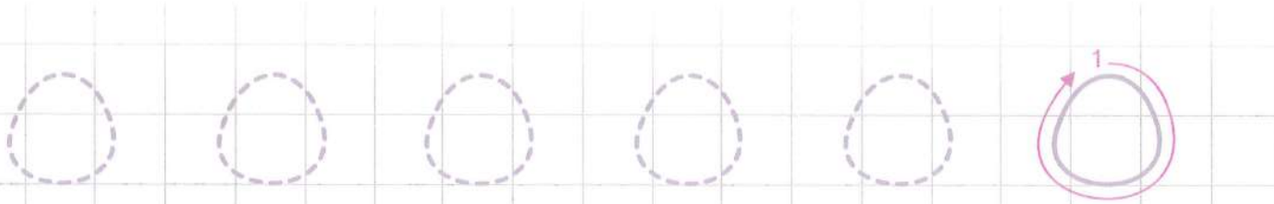

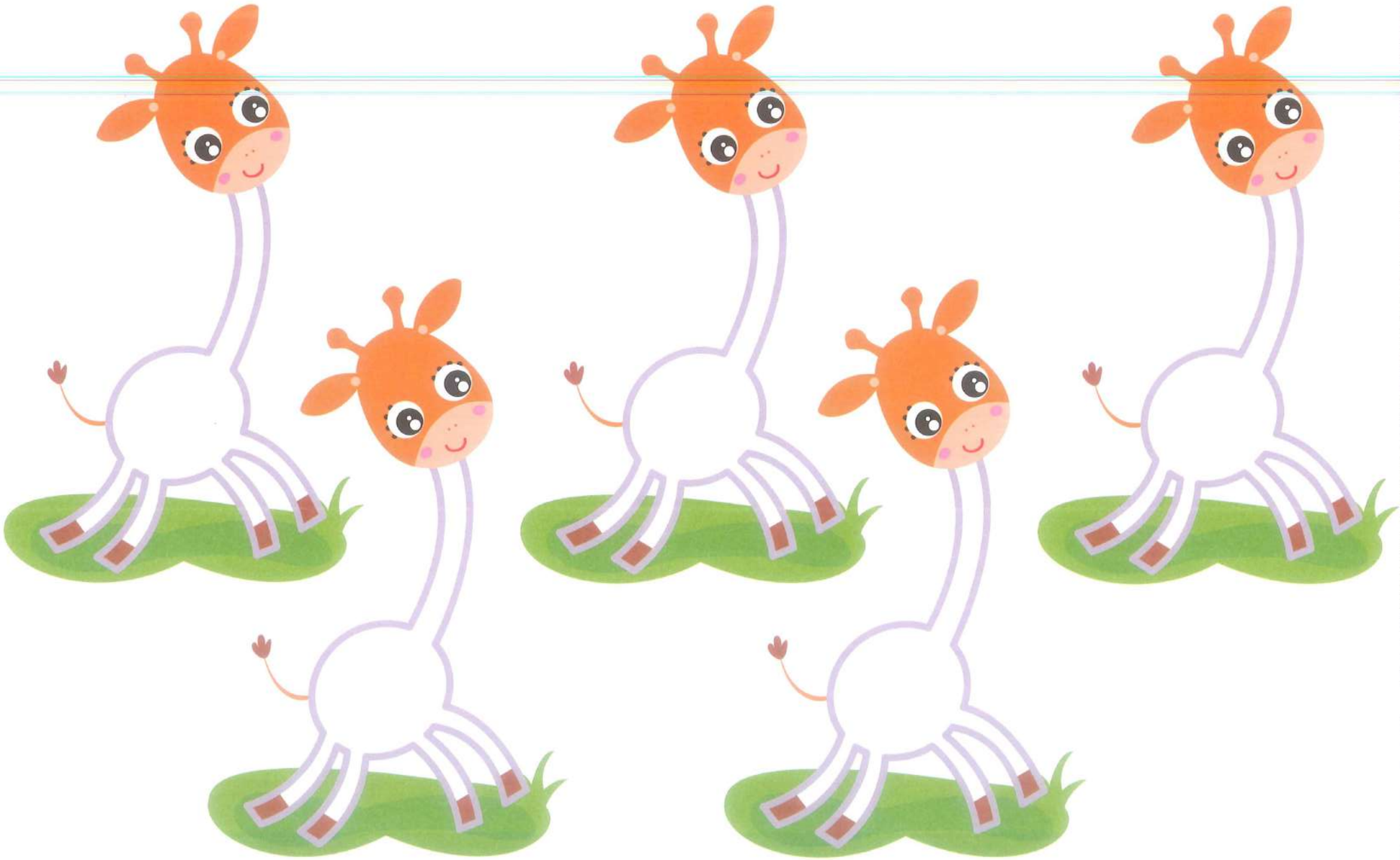

أعدُّ كم زرافة في الصُّورة ، وأُكمل الخطوط المنقَّطة ، وأُحاول كتابة العدد .. ثمَّ أُلوِّن .

٦ ستة

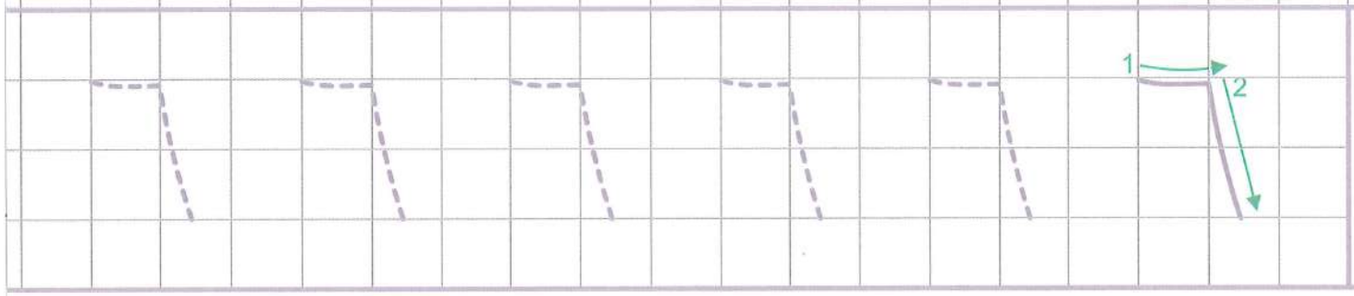

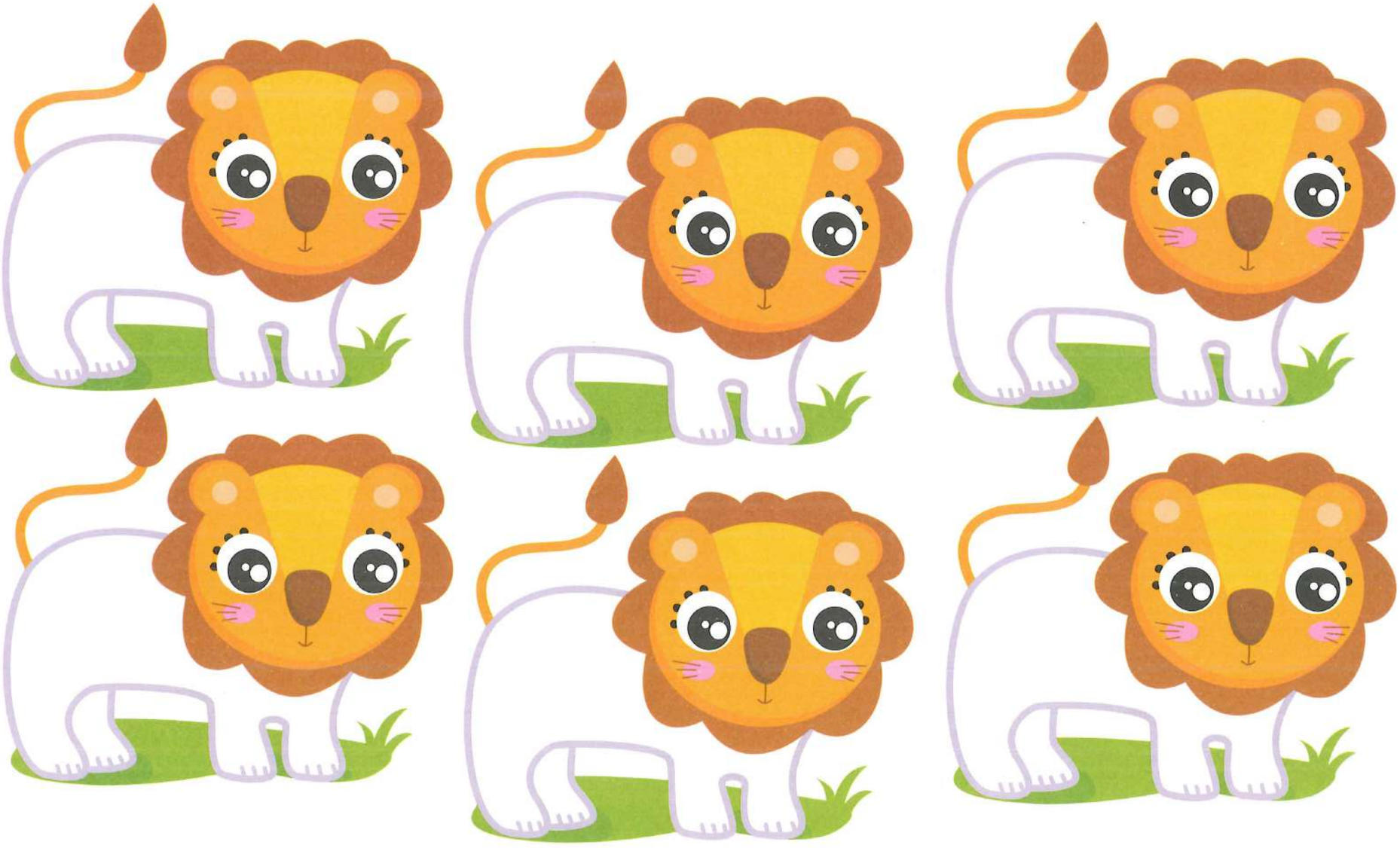

أعدُّ كم أسد في الصُّورة ، وأُكمل الخطوط المنقَّطة ، وأُحاول كتابة العدد .. ثمَّ أُلوِّن .

٧ سبعة

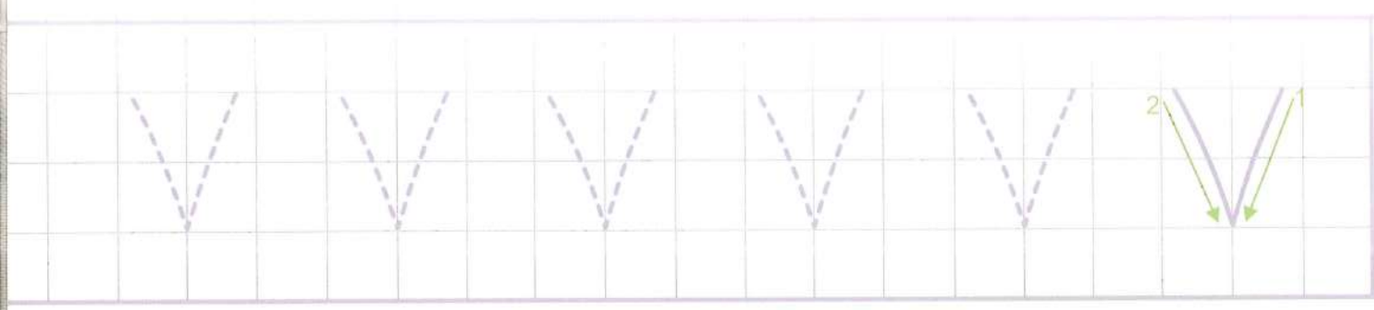

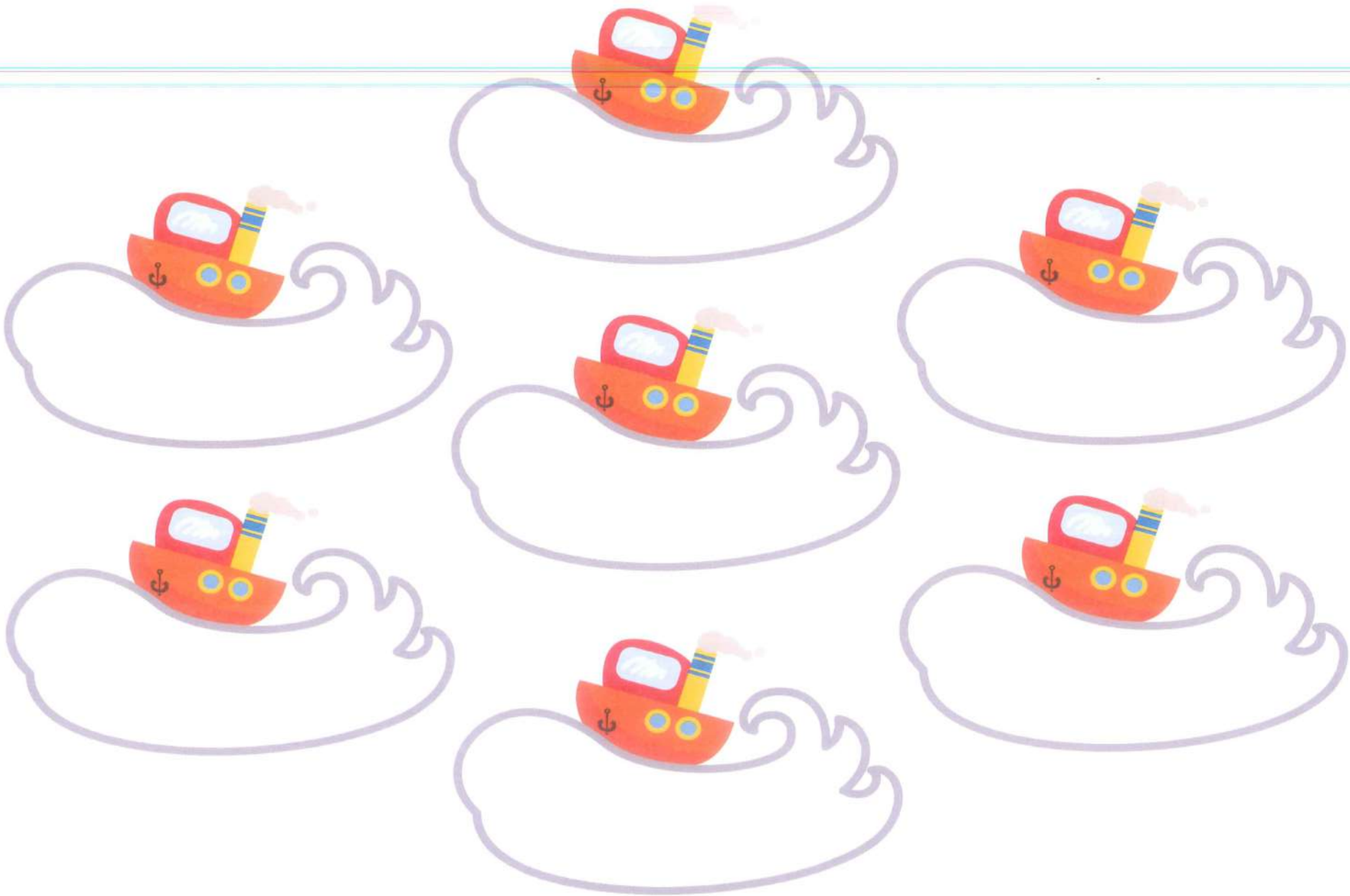

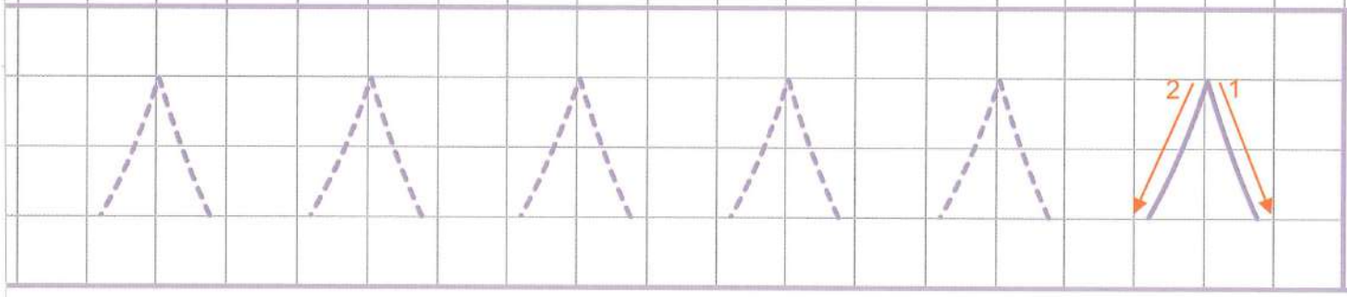

أعدُّ كم موجة في الصُّورة ، وأُكمل الخطوط المنقَّطة ، وأُحاول كتابة العدد .. ثمَّ أُلوِّن .

٨ ثمانية

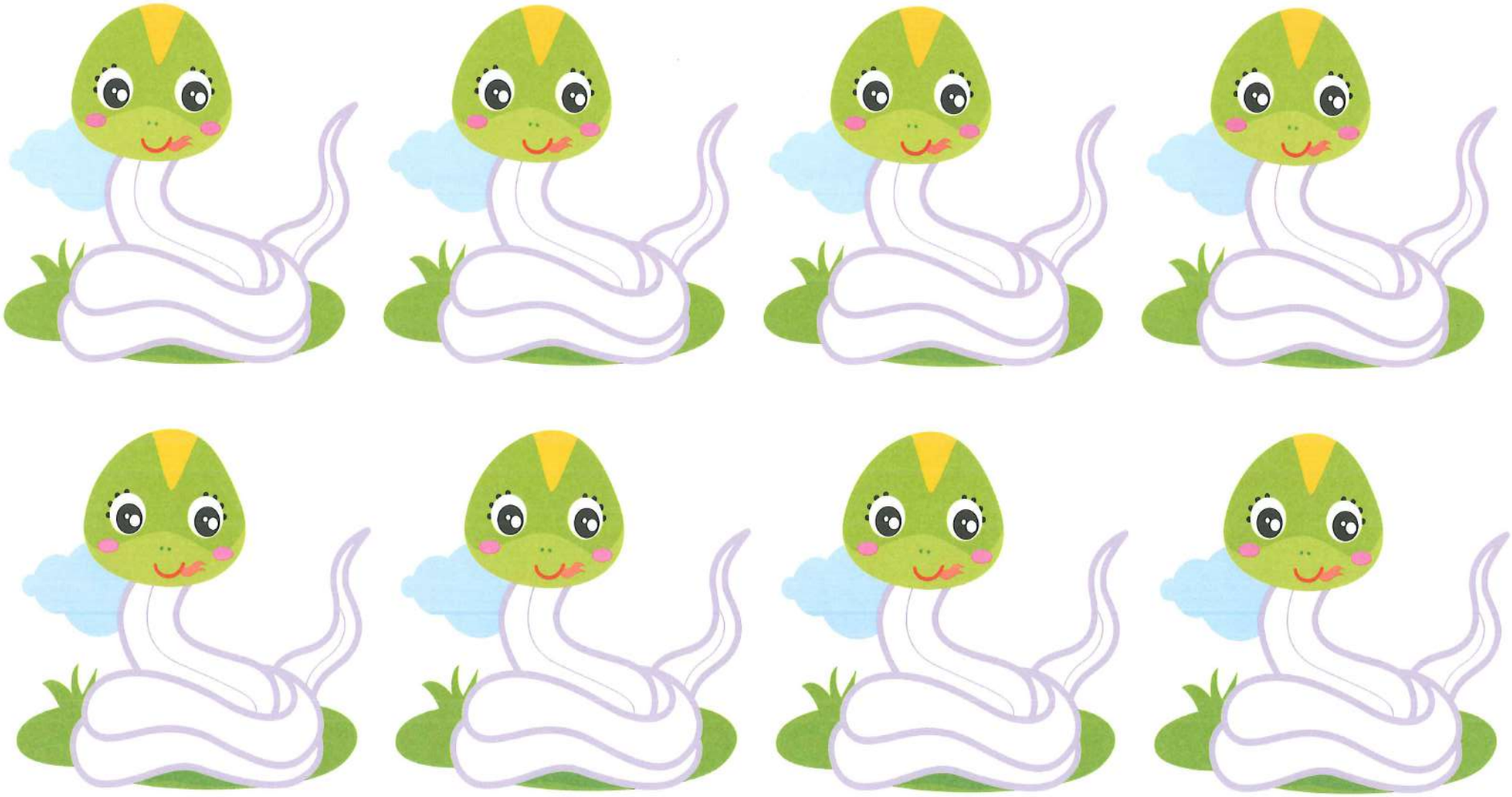

أعدُّ كم أفعى في الصُّورة ، وأُكمل الخطوط المنقَّطة ، وأُحاول كتابة العدد .. ثمَّ أُلوِّن .

٩ تسعة

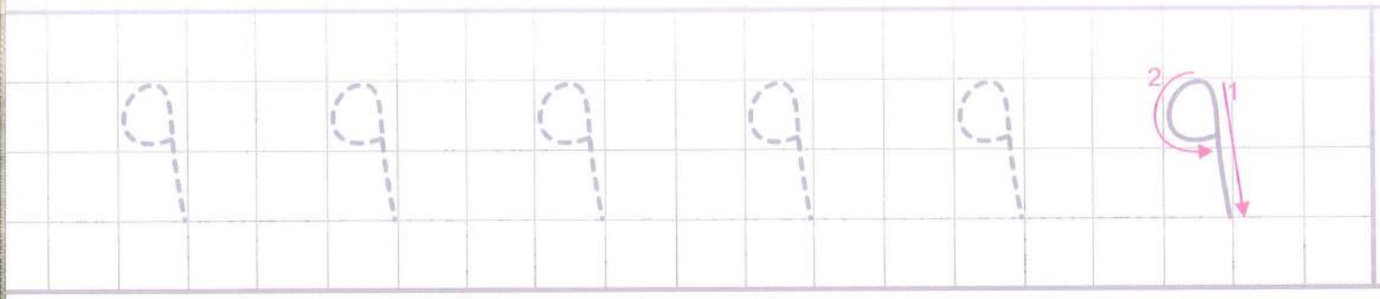

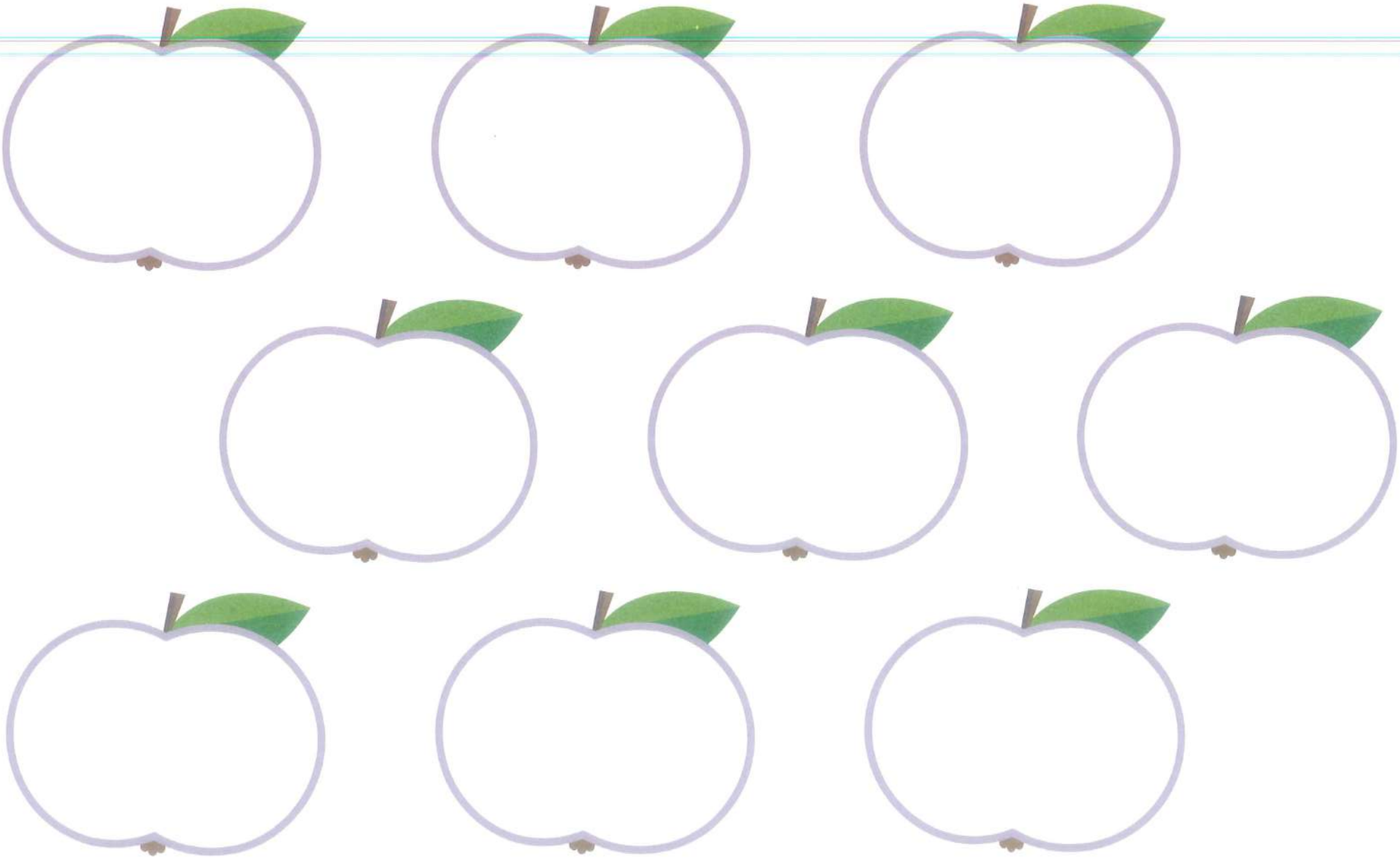

أعدُّ كم تفاحة في الصُّورة ، وأُكمل الخطوط المنقّطة ، وأُحاول كتابة العدد .. ثمّ أُلوِّن .

١٠ عشرة

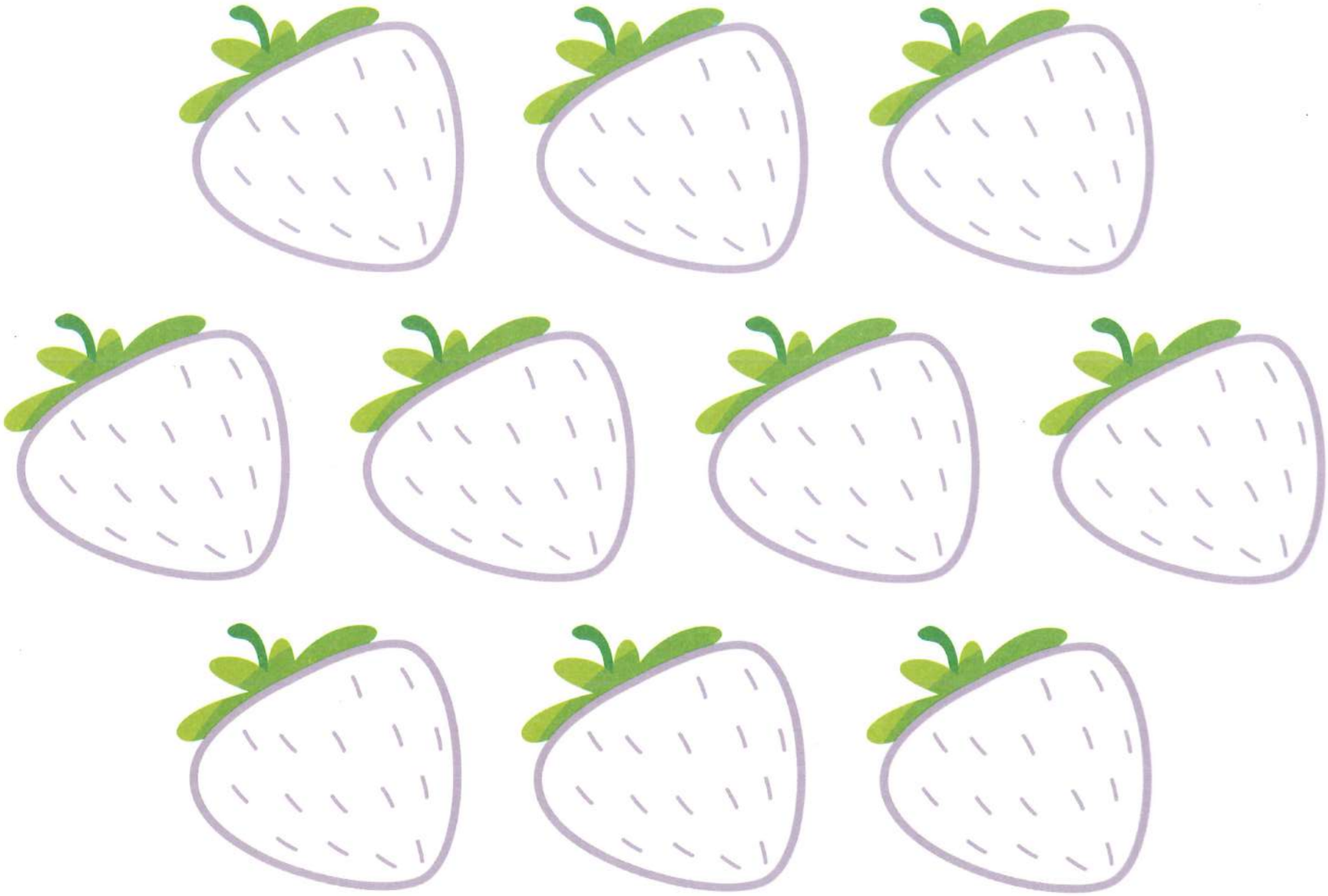

أعدُّ كم حبة فراولة في الصُّورة ، وأُكمل الخطوط المنقّطة ، وأُحاول كتابة العدد .. ثمّ أُلوِّن .